

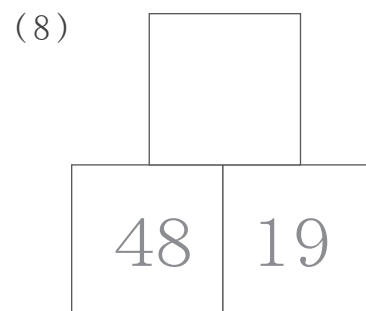
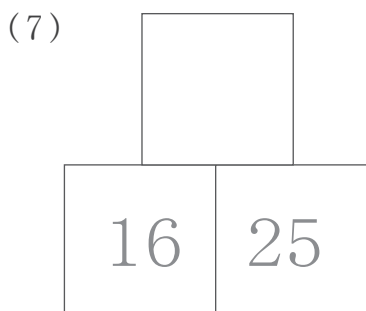
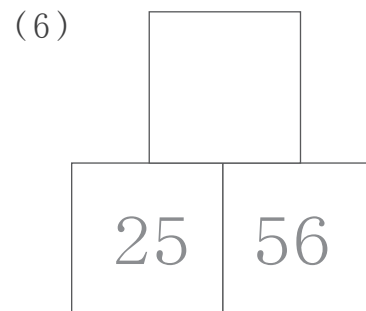
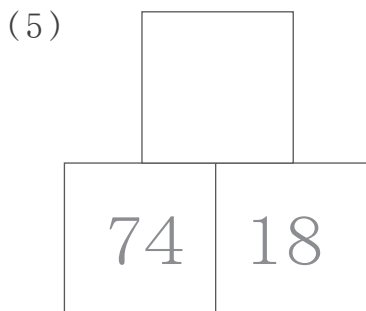
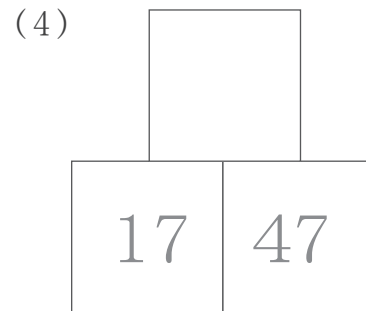
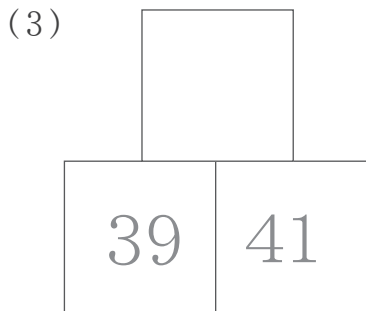
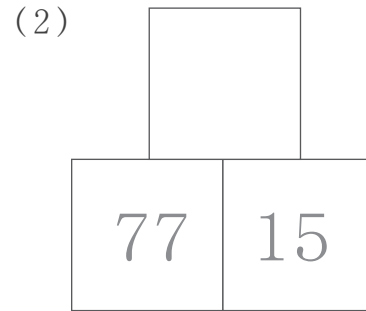
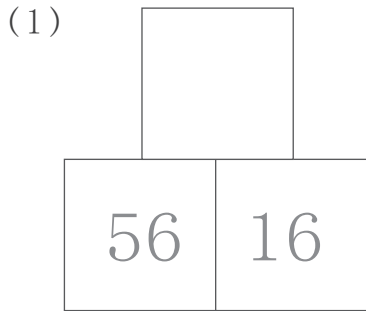
ピラミッド計算

が 月 日 時 分 ~ 時 分

たし さん 足し算 ② く あ 繰り上がりのある けいさん 計算

なまえ
名前

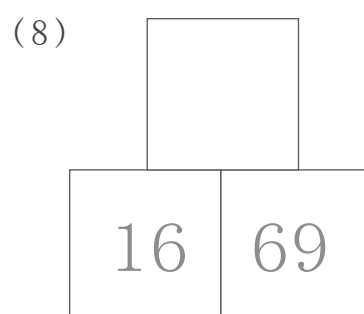
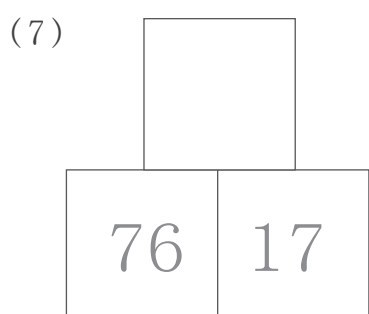
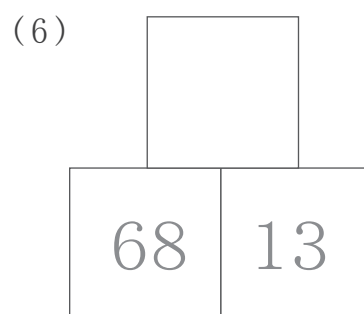
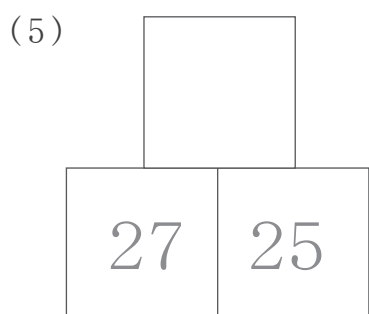
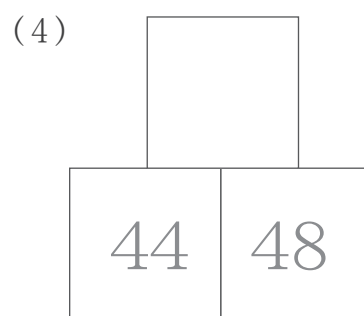
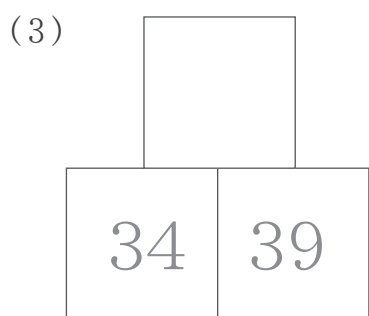
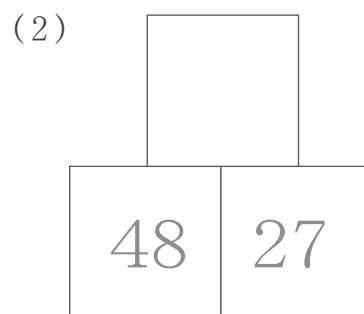
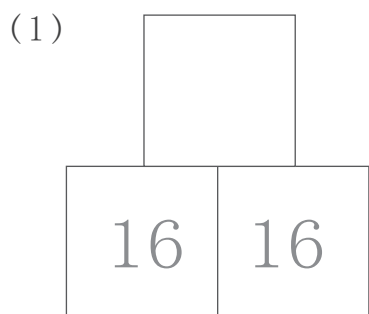
【問題】^{もんだい}となり同士の^{どうし}数を^{かず}足して^た答えを^{こた}上の^{うへ}ますに^か書きましょう。



ピラミッド計算

たしざん ② くあがりのあるけいざん
足し算 ② 繰り上がりのある計算

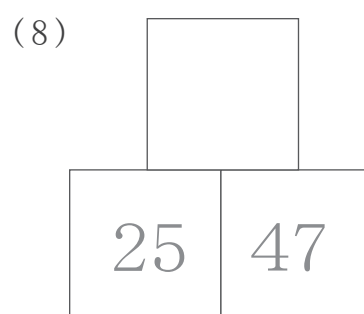
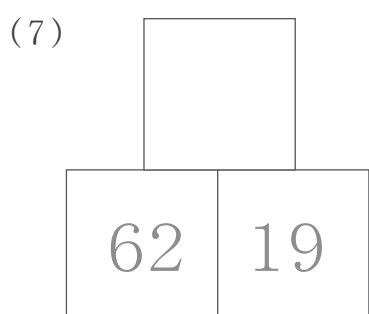
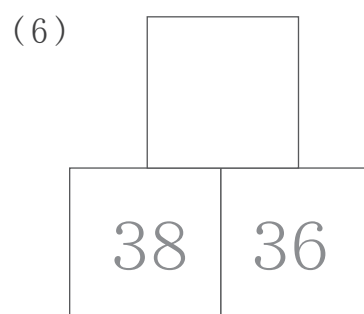
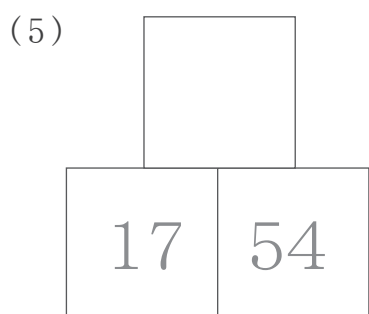
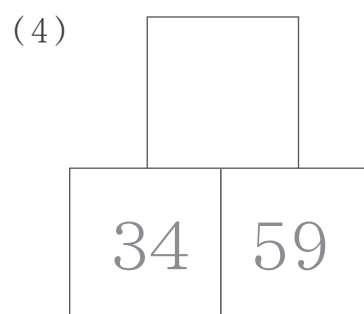
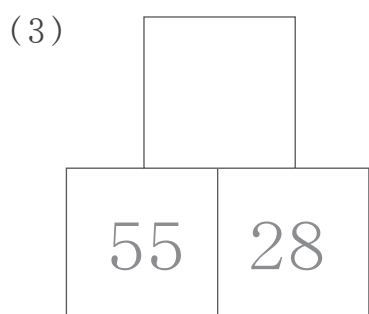
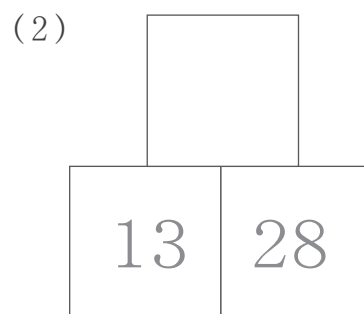
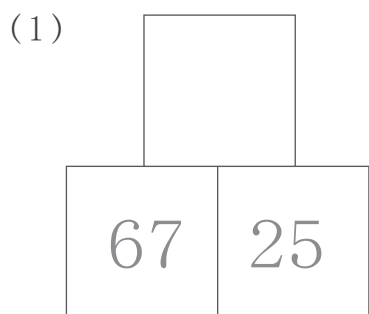
【問題】もんだい となり同士どうしの 数かずを足たして答えこたを上うへのますかに書かきましょう。



ピラミッド計算

たしざん ② くあがりのあるけいざん
足し算 ② 繰り上がりのある計算

【問題】^{もんだい}となり同士の^{どうし}数を^{かず}足して^た答えを^{こた}上の^{うへ}ますに^か書きましょう。



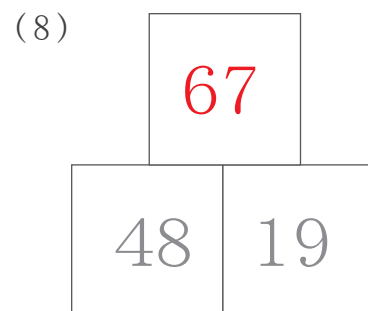
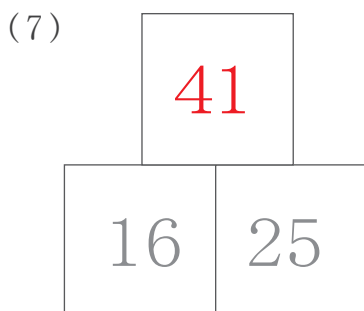
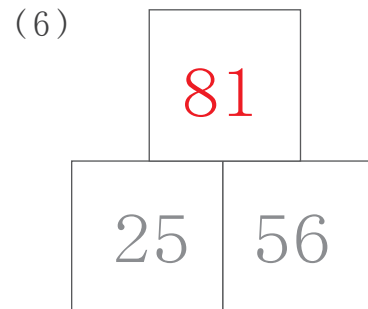
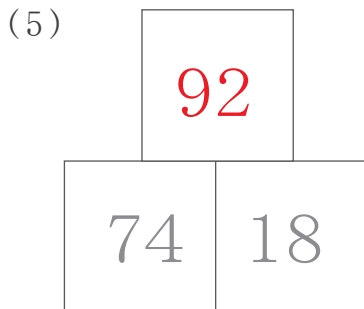
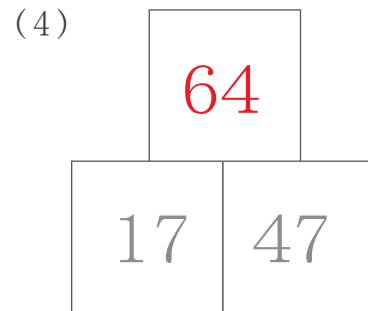

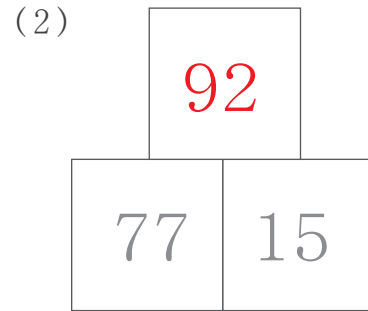
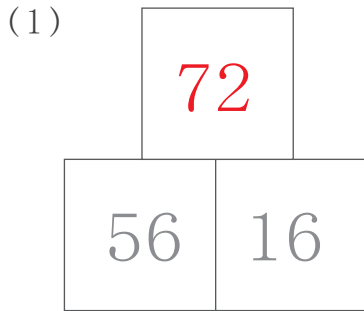
ピラミッド計算 (答え)

が 月 日 時 分 ~ 時 分

たし さん ② く あ が り の ある けい さん 計算
足し算 繰り上がりのある計算

なまえ
名前

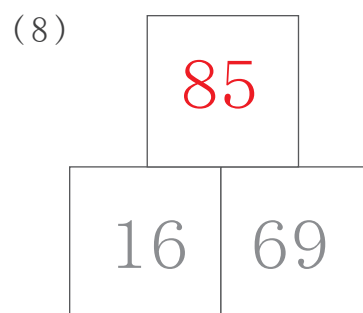

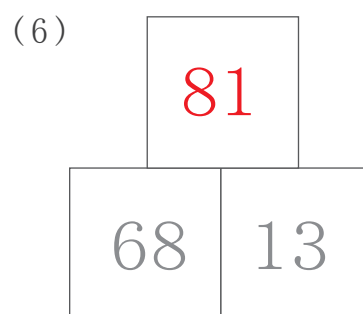
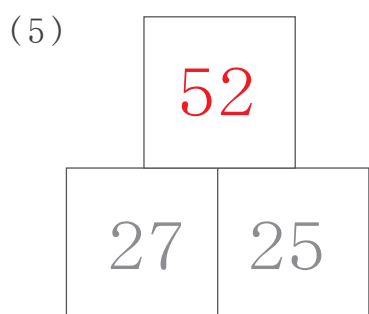
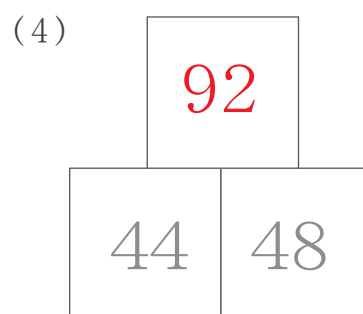
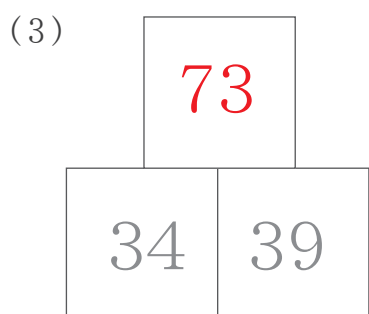
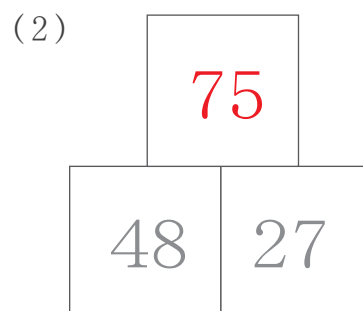
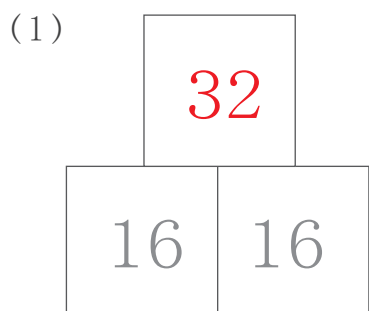
【問題】^{もんだい}となり同士の^{どうし}数を^{かず}足して^た答えを^{こた}上の^{うへ}ますに^か書きましょう。



ピラミッド計算 (答え)

たしざん ② くあがりのあるけいざん
足し算 ② 繰り上がりのある計算

【問題】もんだい となり同士の どうし 数を足して かず 答えを上の こた ますに うえ 書きましょう。



ピラミッド計算 (答え)

たしざん ② くあがりのあるけいざん

【問題】^{もんだい}となり同士の^{どうし}数を^{かず}足して^た答えを^{こた}上の^{うへ}ますに^か書きましょう。

