時計のがくしゅう

時刻を読みとる問題

月　日　時　分～　時　分

なまえ

1 時計を 見て なん時なん分か こたえましょう。

①

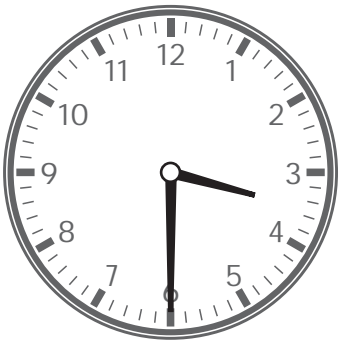

②

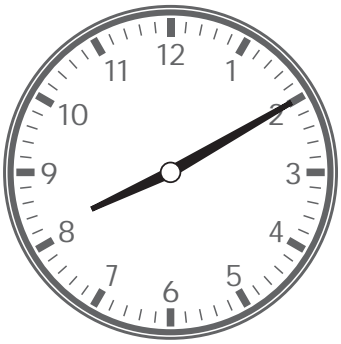

③

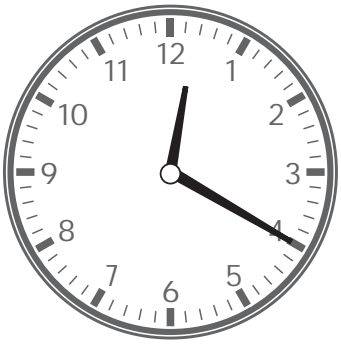

④

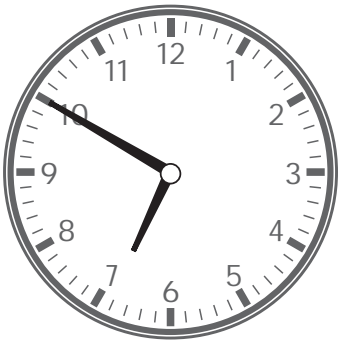

⑤

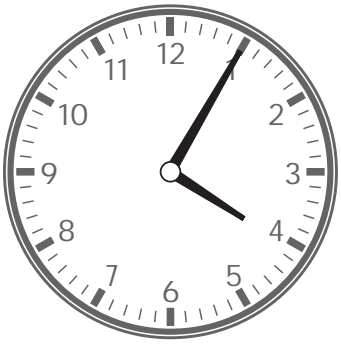

⑥

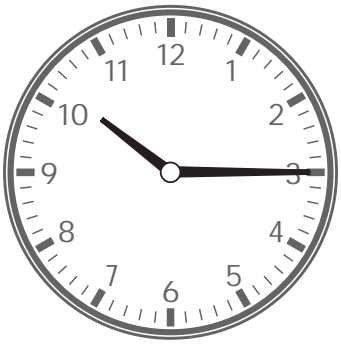

時計のがくしゅう

時刻を読みとる問題

月　日　時　分～　時　分

なまえ

1 時計を 見て なん時なん分か こたえましょう。

①

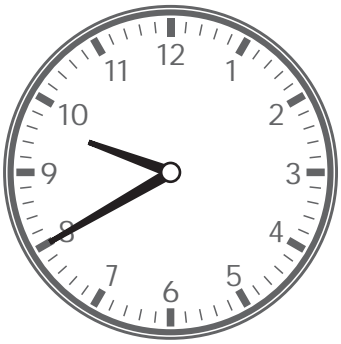

②

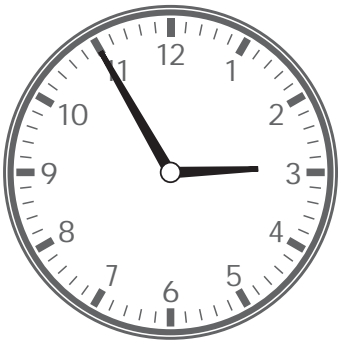

③

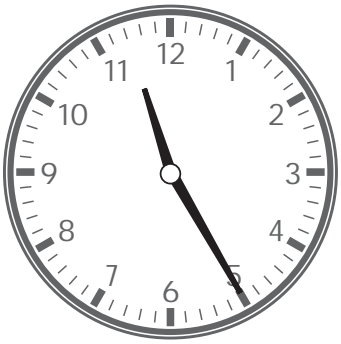

④

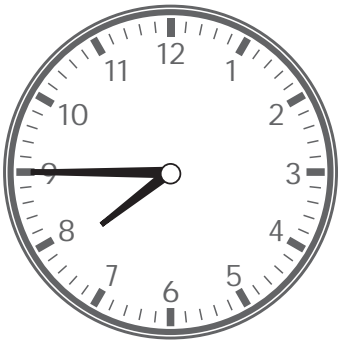

⑤

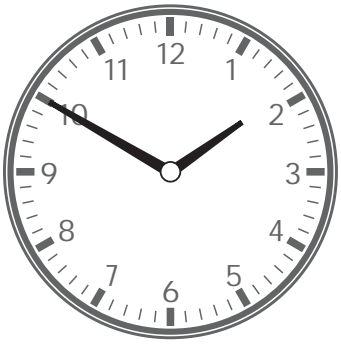

⑥

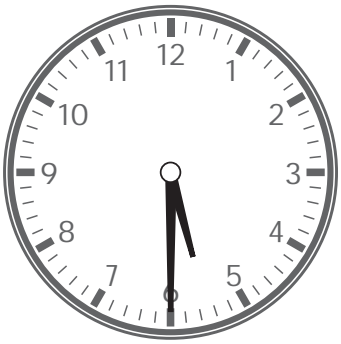

時計のがくしゅう

時刻を読みとる問題

月　日　時　分～　時　分

なまえ

1 時計を 見て なん時なん分か こたえましょう。

①

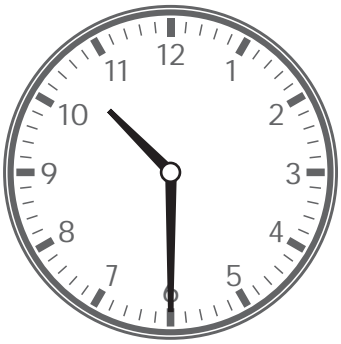

②

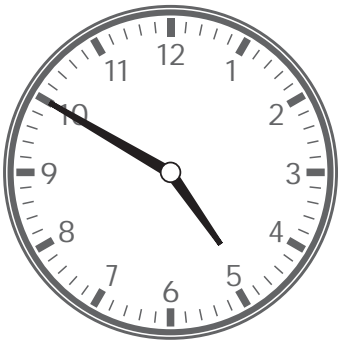

③

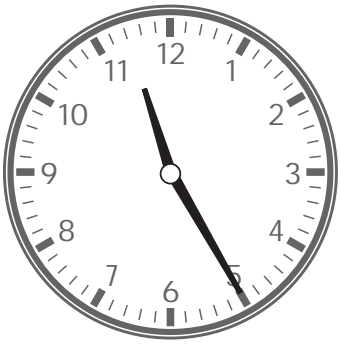

④

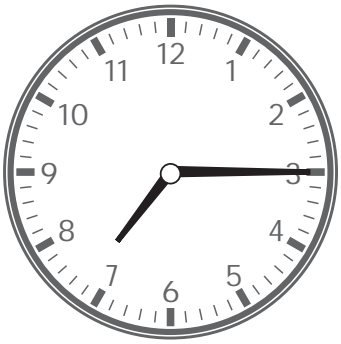

⑤

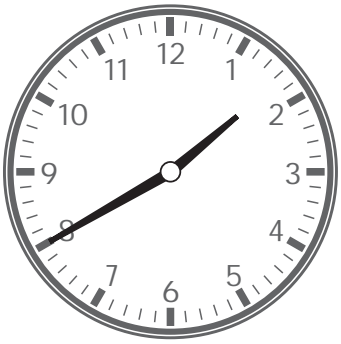

⑥

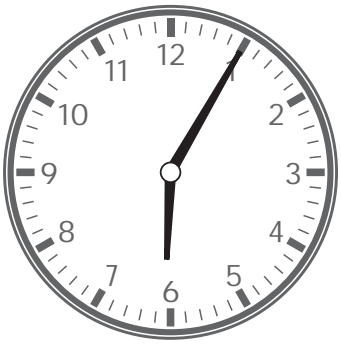

時計のがくしゅう

時刻を読みとる問題

月　日　時　分～　時　分

なまえ

1 時計を 見て なん時なん分か こたえましょう。

①

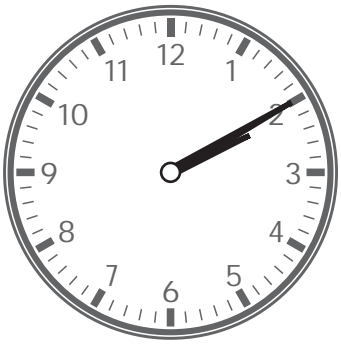

②

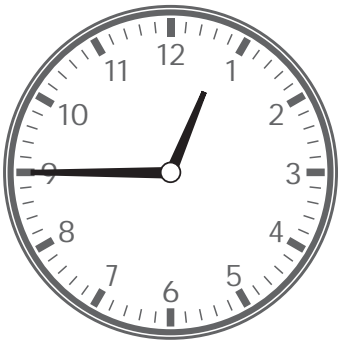

③

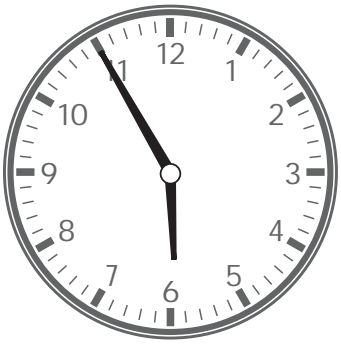

④

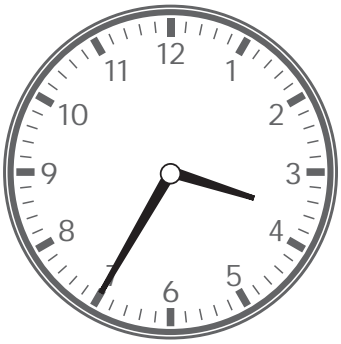

⑤

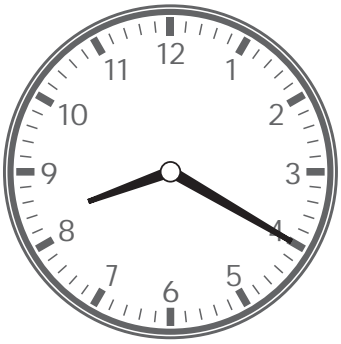

⑥

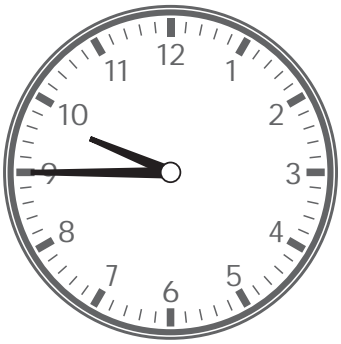

時計のがくしゅう

時刻を読みとる問題

月　日　時　分～　時　分

なまえ

1 時計を 見て なん時なん分か こたえましょう。

①

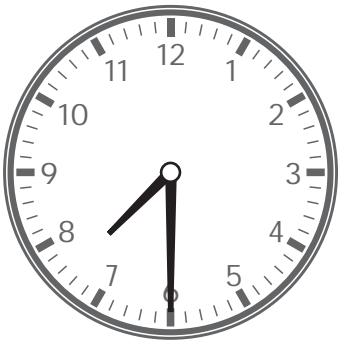

②

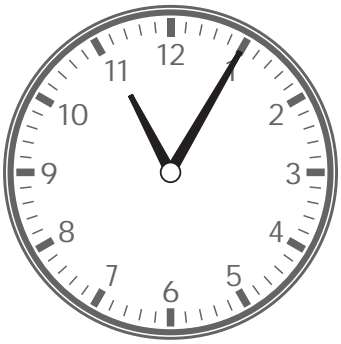

③

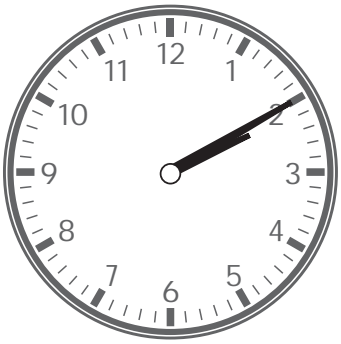

④

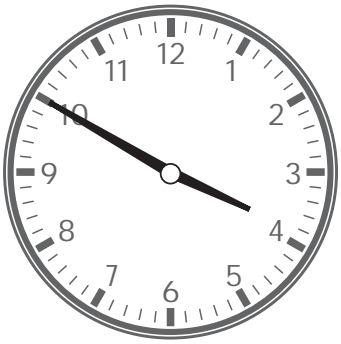

⑤

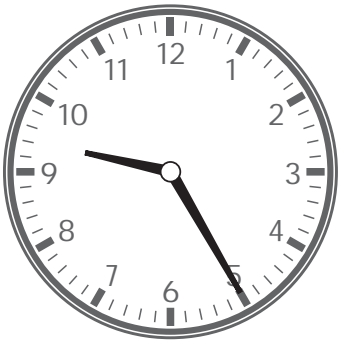

⑥

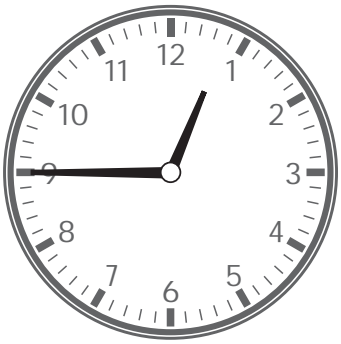

時計のがくしゅう

時刻を読みとる問題

月　日　時　分～　時　分

なまえ

1 時計を 見て なん時なん分か こたえましょう。

①

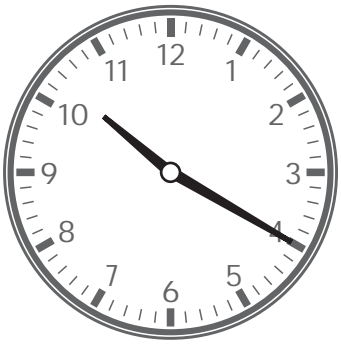

②

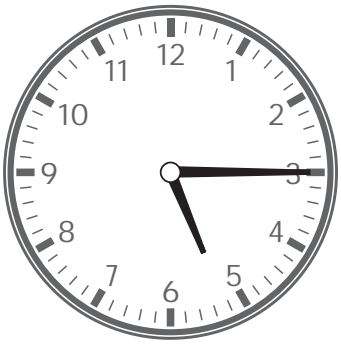

③

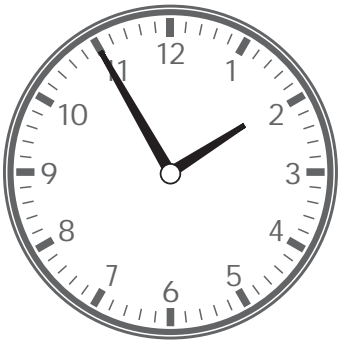

④

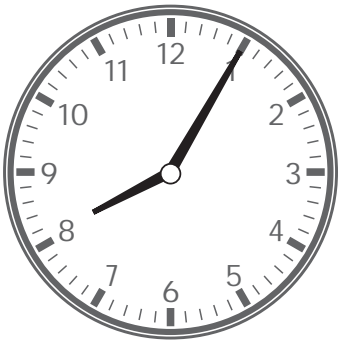

⑤

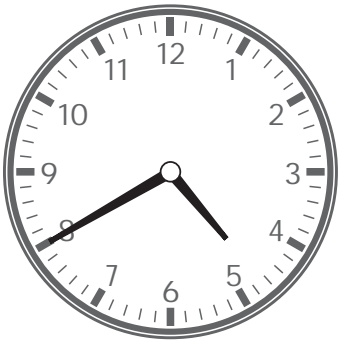

⑥

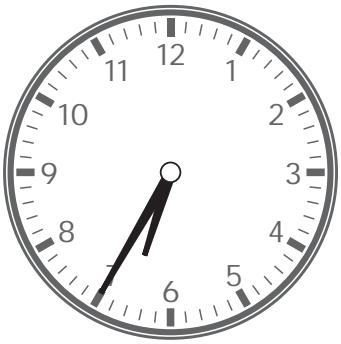

時計のがくしゅう

時刻を読みとる問題

月　日　時　分～　時　分

なまえ

1 時計を 見て なん時なん分か こたえましょう。

①

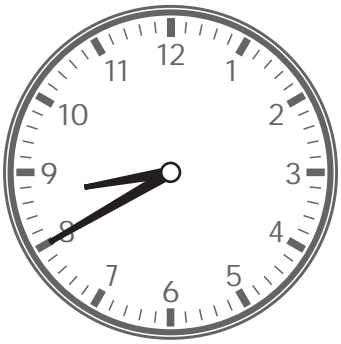

②

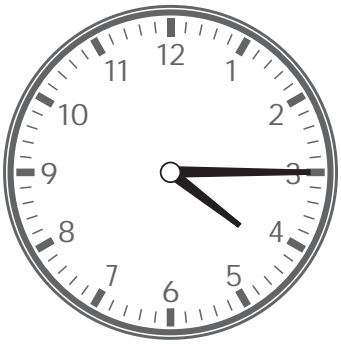

③

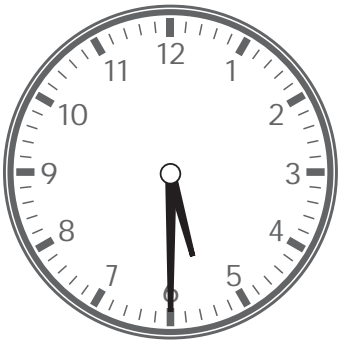

④

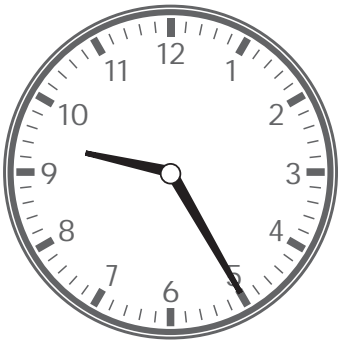

⑤

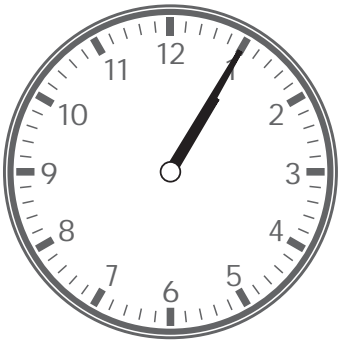

⑥

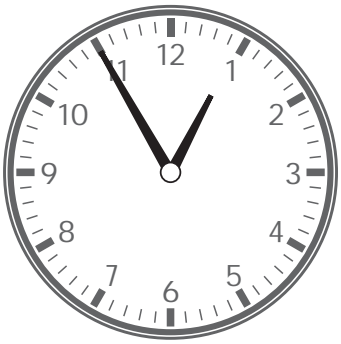

時計のがくしゅう

時刻を読みとる問題

月　日　時　分～　時　分

なまえ

1 時計を 見て なん時なん分か こたえましょう。

①

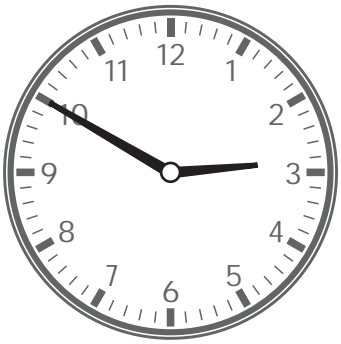

②

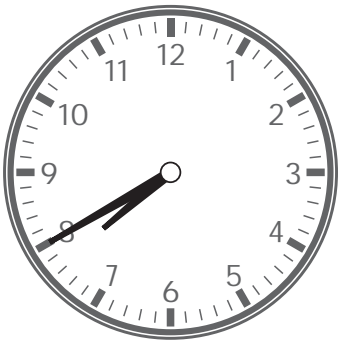

③

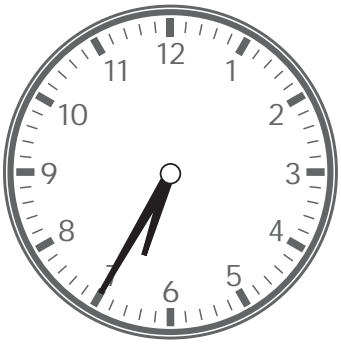

④

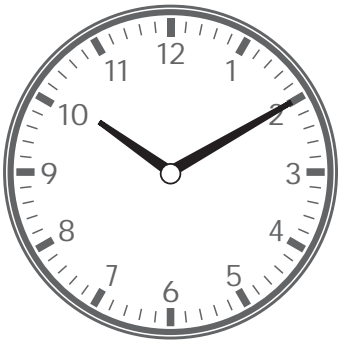

⑤

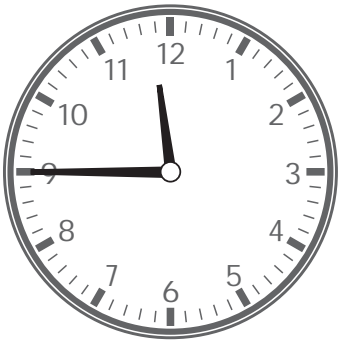

⑥

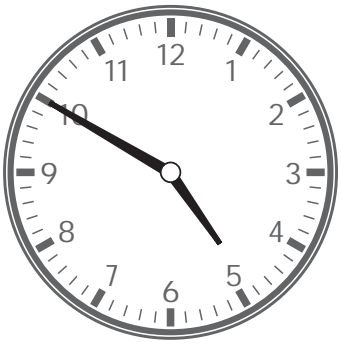

時計のがくしゅう

時刻を読みとる問題

月　日　時　分～　時　分

なまえ

1 時計を 見て なん時なん分か こたえましょう。

①

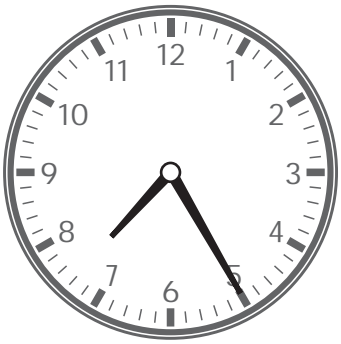

②

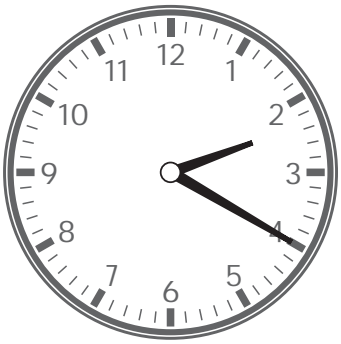

③

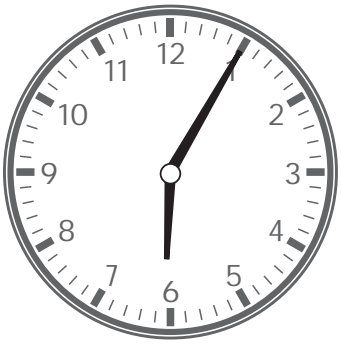

④

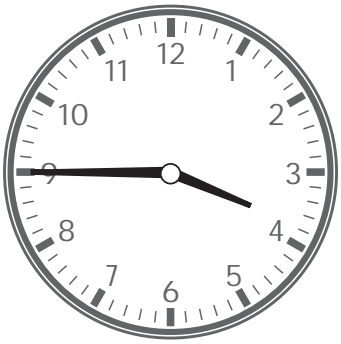

⑤

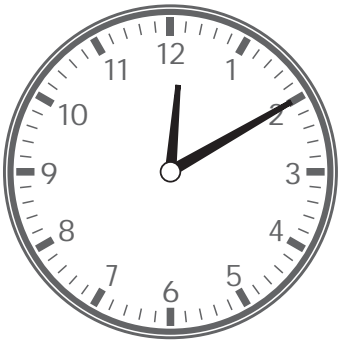

⑥

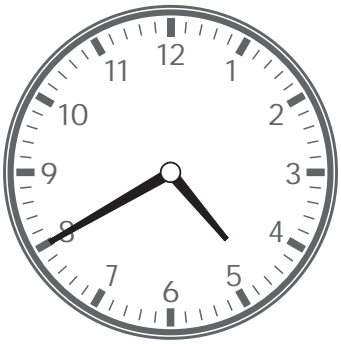

時計のがくしゅう

時刻を読みとる問題

月　日　時　分～　時　分

なまえ

1 時計を 見て なん時なん分か こたえましょう。

①

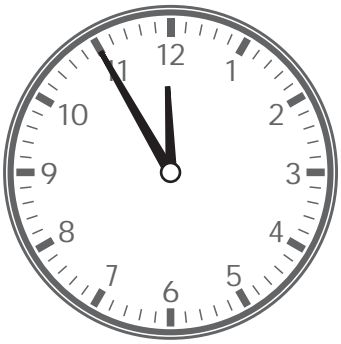

②

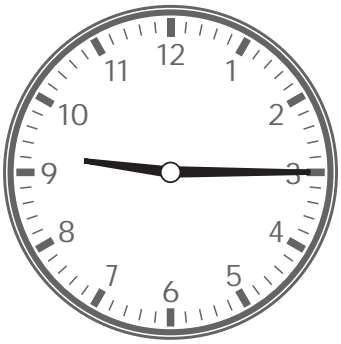

③

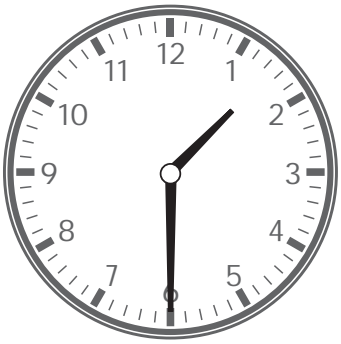

④

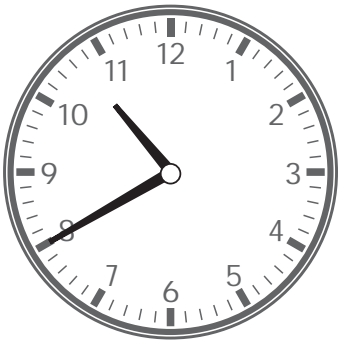

⑤

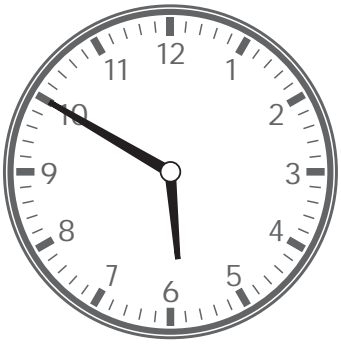

⑥

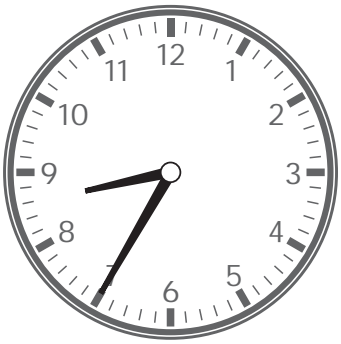