長さ

cmとmの かんけい

月　日　時　分 ～　時　分

名前

問 それぞれ絵を見て テープの長さを cmやmを使って答えましょう。

①

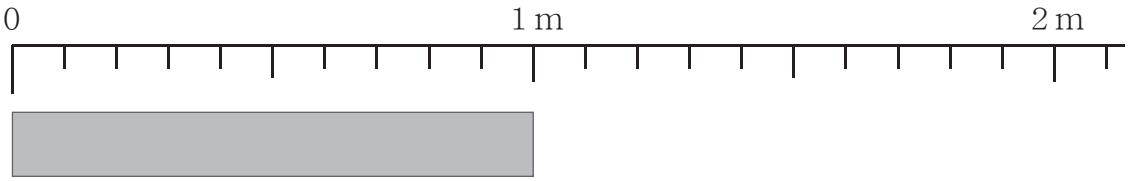

(1) ＿＿＿＿ m

(2) ＿＿＿＿ cm

②

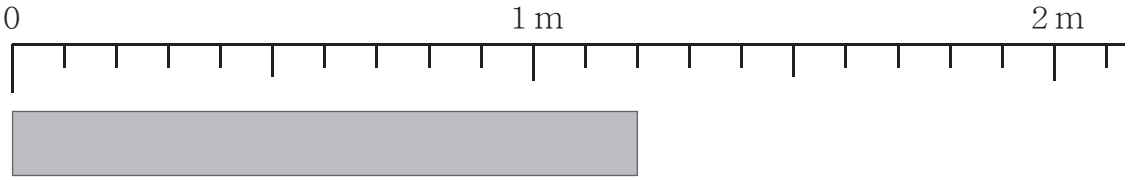

(1) ＿＿＿＿ m ＿＿＿＿ cm

(2) ＿＿＿＿ cm

③

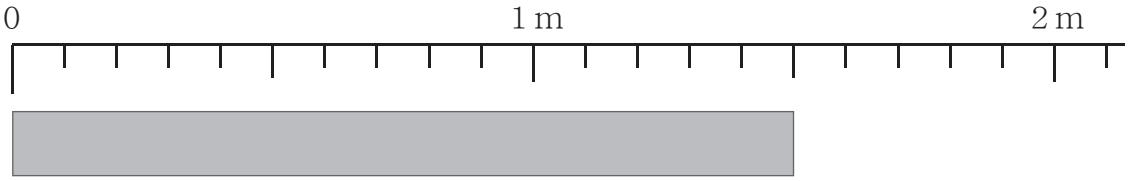

(1) ＿＿＿＿ m ＿＿＿＿ cm

(2) ＿＿＿＿ cm

長さ

cmとmの かんけい

問 それぞれ絵を見て テープの長さを cmやmを使って答えましょう。

①

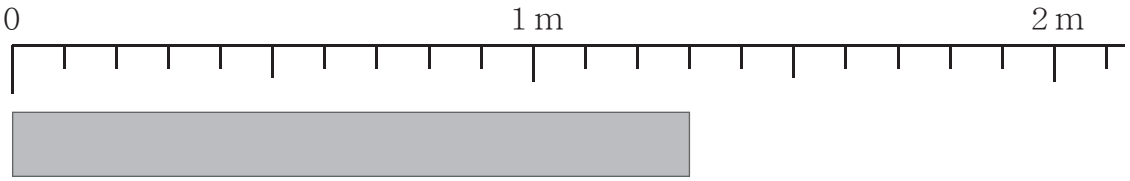

(1) _____ m _____ cm

(2) _____ cm

②

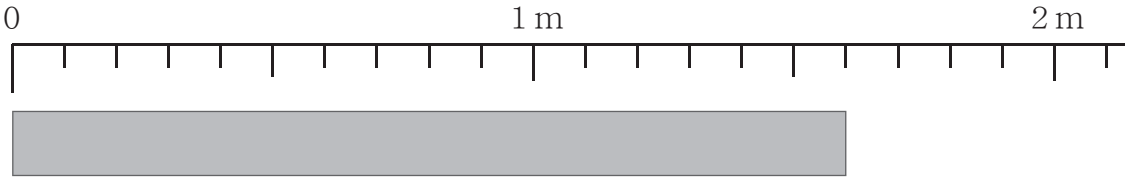

(1) _____ m _____ cm

(2) _____ cm

③

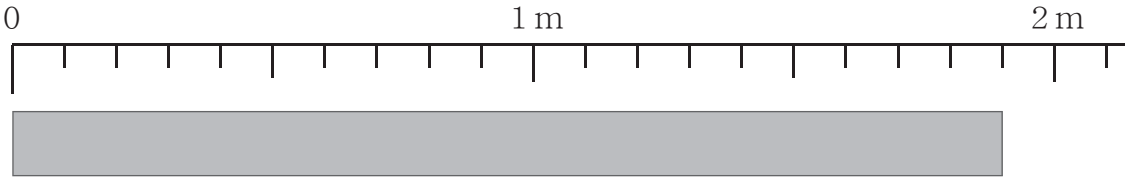

(1) _____ m _____ cm

(2) _____ cm

長さ

cmとmの かんけい

問 それぞれ絵を見て テープの長さを cmやmを使って答えましょう。

①

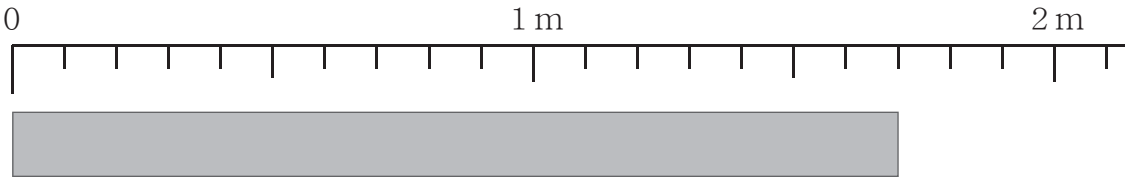

(1)

m　　cm

(2)

cm

②

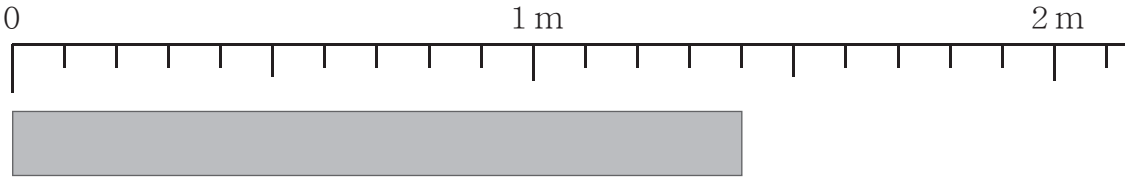

(1)

m　　cm

(2)

cm

③

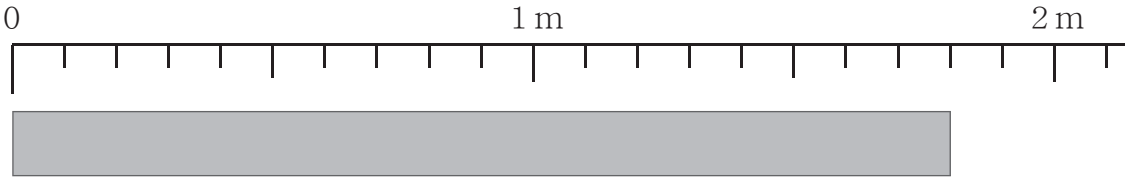

(1)

m　　cm

(2)

cm

長さ

cmとmの かんけい

問 それぞれ絵を見て テープの長さを cmやmを使って答えましょう。

①

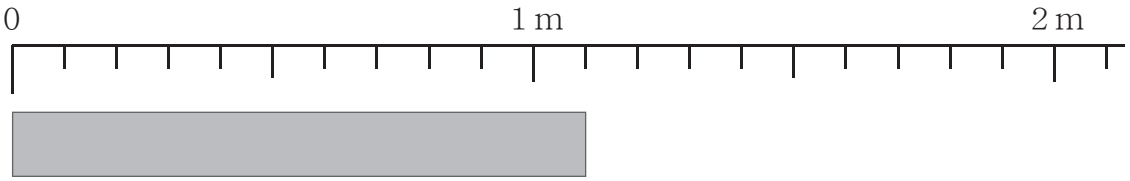

(1) _____ m _____ cm

(2) _____ cm

②

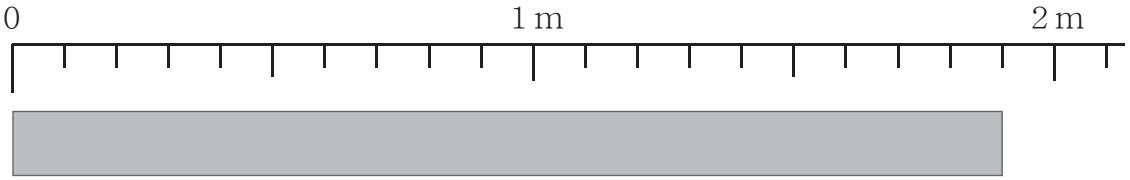

(1) _____ m _____ cm

(2) _____ cm

③

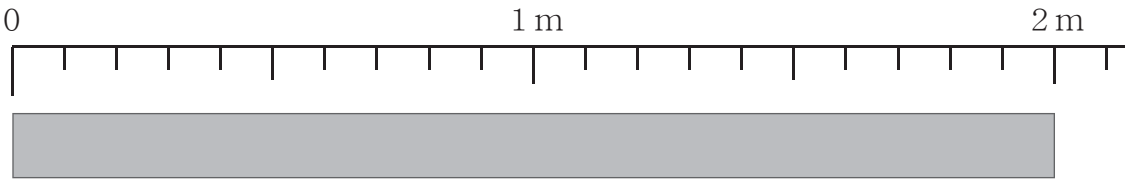

(1) _____ m

(2) _____ cm